Zentrale Aufnahmeprüfung 2014 für die Kurzgymnasien des Kantons Zürich

Mathematik

Bitte zuerst ausfüllen:

Name: . . . . . Vorname: . . . . . .

Prüfungsnummer: . . . . . .

- Du hast 90 Minuten Zeit.
- Du musst alle Aufgaben in dieses Heft lösen. Wenn du zu wenig Platz hast, kannst du die leeren Seiten benutzen. Du darfst kein zusätzliches Notizpapier verwenden.
- Du darfst die Aufgaben in beliebiger Reihenfolge lösen.
- Deine Lösungswege müssen klar ersichtlich sein. Sämtliche Zwischenresultate oder Überlegungsfiguren gehören in dieses Heft. Durchgestrichenes wird nicht bewertet.
- Hebe deine Schlussresultate deutlich hervor.
- Taschenrechner, welche leistungsfähiger sind als übliche Sekundarschulrechner, dürfen nicht benutzt werden.
- **Du darfst erst umblättern und mit dem Lösen der Aufgaben beginnen, wenn die Lehrerin oder der Lehrer das Signal dazu gibt.**

Punkteverteilung (bitte nicht ausfüllen!):

Aufgabe Nummer	1a	1b	1c	2	3a	3b	4	5	6	7	8	9a	9b	9c	**Total**	**Note**
Maximale Punktzahl	2	2	2	2	2	2	4	3	4	3	3	1	2	2	**34**	
Erreichte Punktzahl																

1. a) Vereinfache den folgenden Term so weit wie möglich:

$$\frac{(4x)^2 + 11x^2}{15x^2y} : \frac{3}{xy}$$

b) Löse folgende Gleichung nach x auf.

$$16 - 16 \cdot (2x + 1) = 6x - 3 \cdot (3 - 4x)$$

c) Berechne und gib das Ergebnis auf 2 Stellen nach dem Komma gerundet an:

$3\frac{1}{17} : 0.26 + \frac{737}{13} \cdot (-0.25)^2 =$

2. Auf einer Karte im Massstab 1 : 25 000 misst der Simplontunnel 79.2 cm. Berechne, wie viel auf dieser Karte der Furkatunnel misst, der 3.6 km kürzer ist als der Simplontunnel.

3.

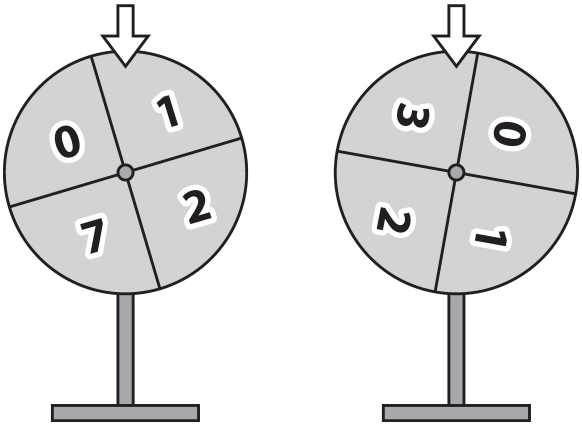

An einem Messestand hat eine Schokoladenfirma zwei Glücksräder aufgestellt. Als Besucher kann man beide Räder einmal drehen und Schokolädchen gewinnen. Die Anzahl wird bestimmt, indem die beiden erdrehten Zahlen miteinander multipliziert werden. Im Beispiel unten sind es $1 \cdot 3 = 3$ Stück.

a) Berechne die Wahrscheinlichkeit, dass man *kein* Schokolädchen gewinnt.

b) Bei diesem Spiel kann man maximal 21 Schokolädchen gewinnen. 93 Personen ist das während der Messe gelungen. Wie viele Personen haben wohl insgesamt an den Rädern gedreht? Waren es etwa 700, 1500, 2500, 3500 oder 5000 Personen? Begründe deine Wahl mit einer Rechnung.

4. An einem Schulfest feiern zu Beginn 3-mal so viele Knaben wie Mädchen. Nachdem 18 Knaben das Fest verlassen haben und 7 Mädchen neu dazugekommen sind, befinden sich gerade halb so viele Mädchen wie Knaben am Fest. Berechne, wie viele Knaben und wie viele Mädchen am Schluss am Schulfest anwesend sind.

Für eine Lösung, die auf einer *Gleichung* basiert, gibt es einen Zusatzpunkt.

5.

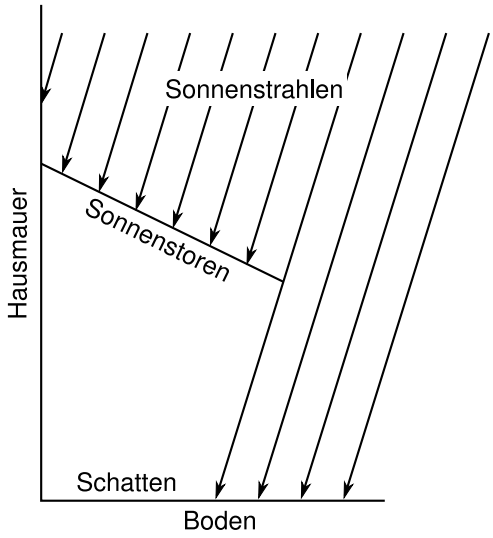

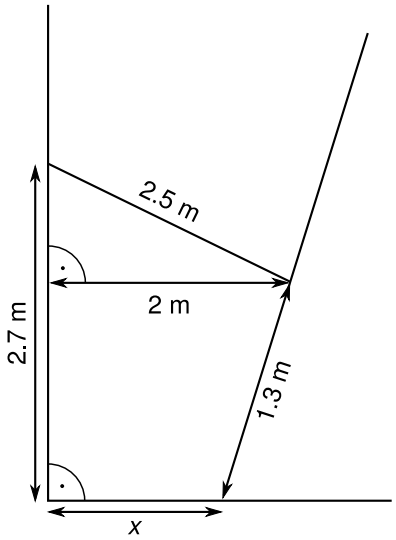

Auf einer Terrasse sorgt ein an der Hausmauer montierter Sonnenstoren für Schatten. Die Situation ist in den beiden unten abgebildeten Skizzen nicht massstabsgetreu dargestellt.

Berechne die Schattenlänge x. Entnimm dafür die nötigen Längenangaben der rechten Skizze.

6.

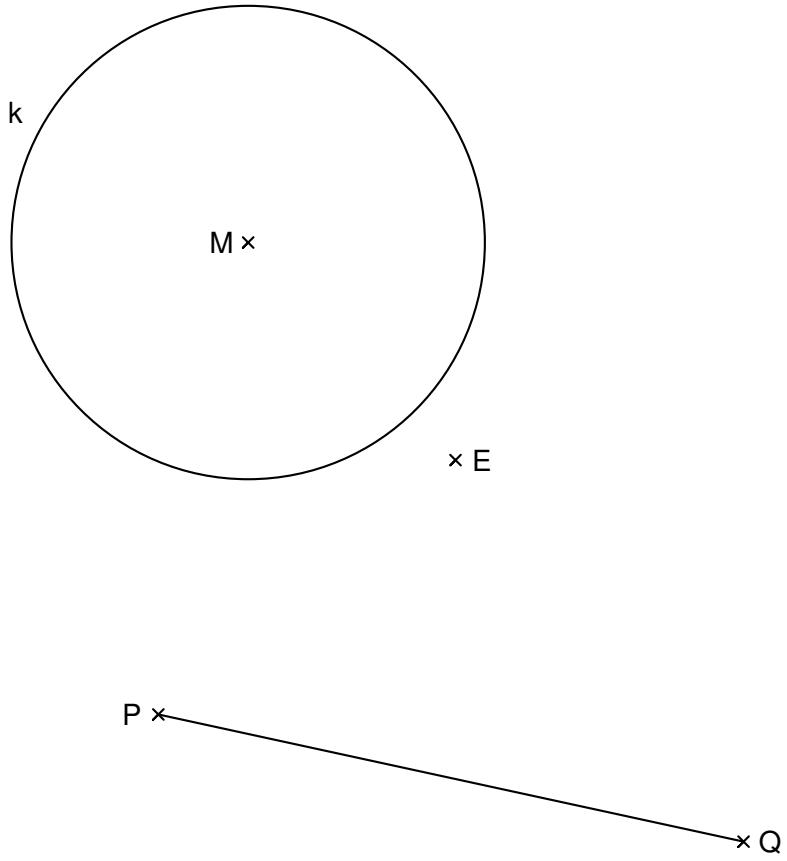

Von einem Rhombus ABCD mit den Diagonalen AC und BD weiss man Folgendes:

- Die Ecken A und D liegen auf der Kreislinie k.
- Die Ecke B liegt auf der Strecke PQ.
- E (siehe Abbildung) ist der Diagonalenschnittpunkt.

Konstruiere den Rhombus, und zwar *alle* Lösungen.

Für Skizzen steht die leere Seite rechts zur Verfügung.

7. Unter einen tropfenden Wasserhahn wird ein quaderförmiges Gefäss mit einer Grundfläche von 18 cm $\times$ 32 cm gestellt. Pro Minute fallen 90 Wassertropfen in das Gefäss. Ein Wassertropfen hat durchschnittlich ein Volumen von 0.05 ml. Berechne, wie hoch das Wasser im Gefäss nach $5\frac{1}{3}$ Stunden steht.

8. Zeichne einen Würfelkörper, der alle drei Öffnungen der unten abgebildeten Schablone vollständig ausfüllt, in den Würfel im Punktepapier.

Du kannst das Punktepapier links für deine Skizzen gebrauchen. Zeichne deine *endgültige Lösung* ins Punktepapier *rechts*.

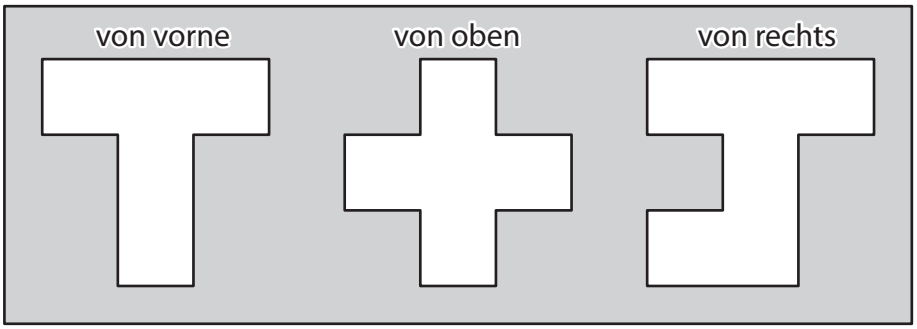

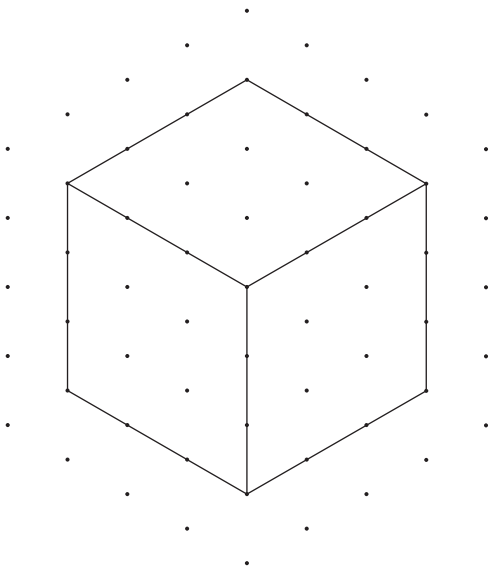

Skizze

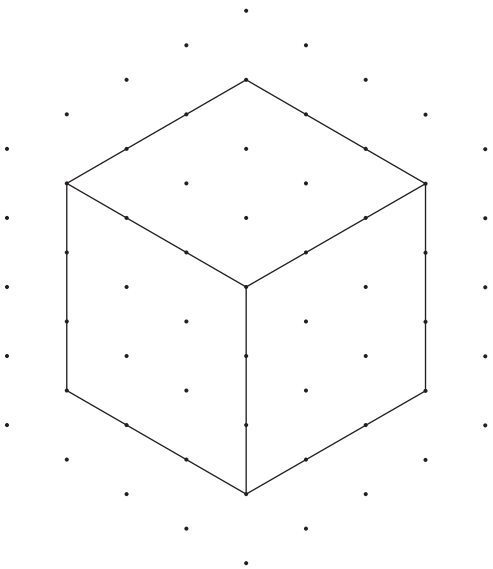

endgültige Lösung

9.

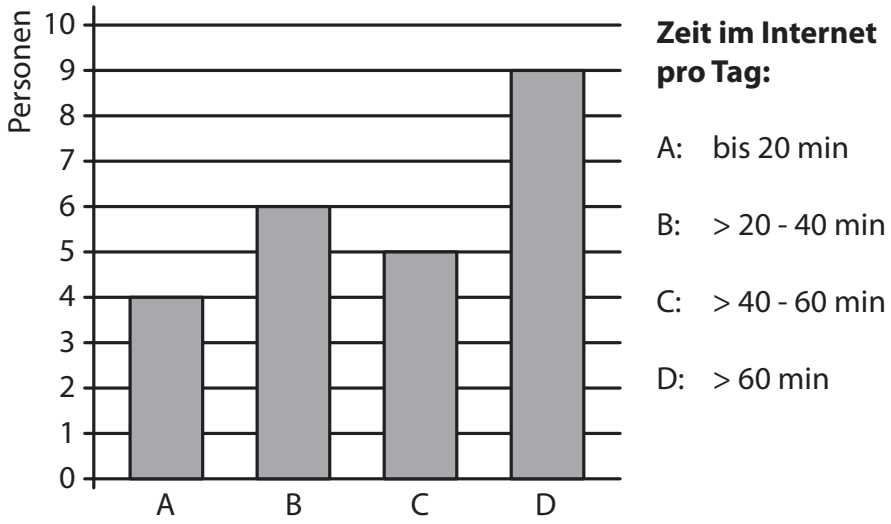

Die 24 Schülerinnen und Schüler einer Klasse werden über die Zeit befragt, die sie täglich im Internet verbringen. Die Ergebnisse sind im abgebildeten Diagramm dargestellt.

a) Berechne in Prozent den Anteil der Klasse, der mehr als 40 Minuten pro Tag im Internet verbringt.

b) Die von den Jugendlichen aus Säule D täglich insgesamt im Internet verbrachte Zeit macht 70 % der von der ganzen Klasse täglich im Internet verbrachten Zeit aus. Die Jugendlichen von Säule D beschränken nun die Zeit, welche sie täglich im Internet verbringen, auf je eine Stunde. Dadurch reduziert sich die von der ganzen Klasse täglich im Internet verbrachte Zeit um 720 Minuten. Berechne die von der ganzen Klasse täglich im Internet verbrachte Zeit *vor* der Reduktion.

c) Im Folgenden betrachten wir diejenigen Jugendlichen im Diagramm, die höchstens eine Stunde pro Tag im Internet verbringen. Wir interessieren uns dafür, wie lange einer dieser Jugendlichen durchschnittlich online ist. Berechne, wie lange diese durchschnittliche Zeit höchstens sein kann.